COLEGIO HORIZONTE

GUÍA MES ABRIL 2021

Mail institucional Docente: 1basicohorizonte@gmail.com

Docente: Marcela González Vargas	**Asignatura: Matemática**	**Curso: 1°A**
OAs a evaluar: **1. OA 11. Reconocer, describir, crear y continuar patrones repetitivos (sonidos, figuras, ritmos…) y patrones numéricos hasta el 20, crecientes y decrecientes, usando material concreto, pictórico y simbólico, de manera manual y/o por medio de software educativo.** **2.OA 13. Describir la posición de objetos y personas en relación a sí mismos y a otros objetos y personas, usando un lenguaje común(como derecha e izquierda).**		

Nombre Estudiante:	**Curso:**	**Fecha:**

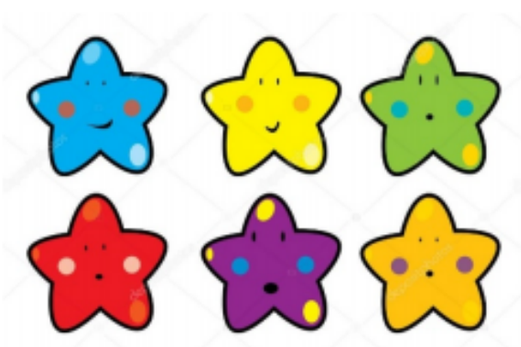

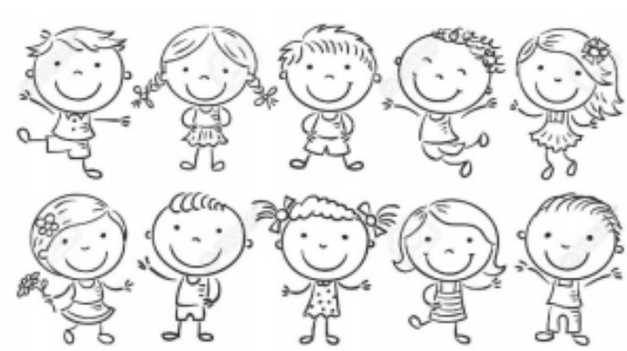

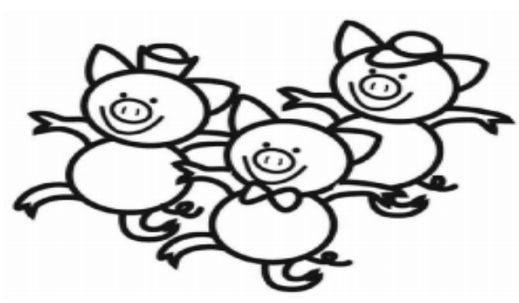

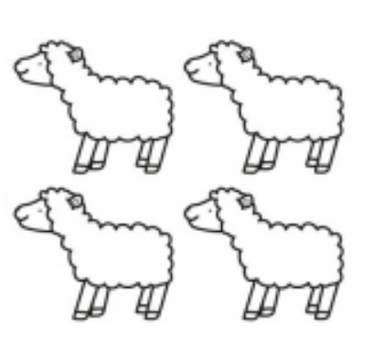

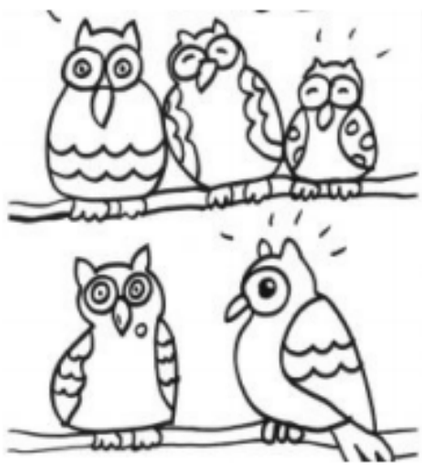

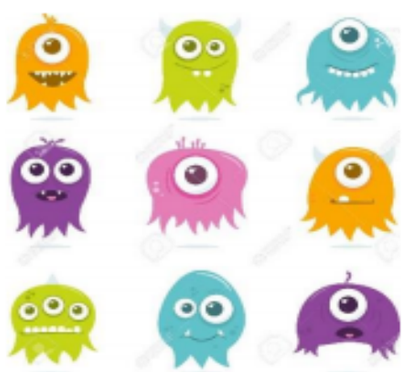

Ítem I:
Instrucciones: Cuenta los elementos y escribe la cantidad.
Puntaje: 6

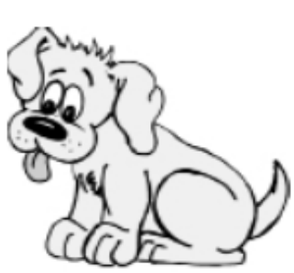

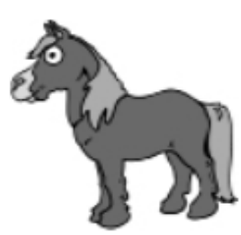

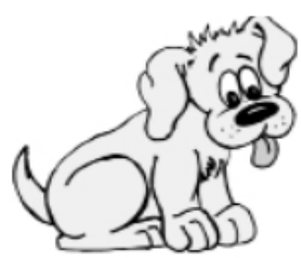

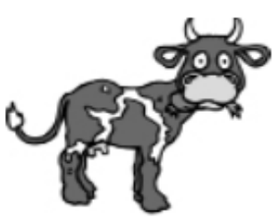

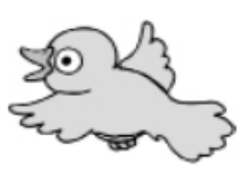

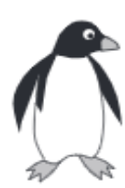

Ítem II: (Lateralidad)
Instrucciones: Reconocer derecha e izquierda. Encierra de color azul los animalitos que están mirando a la izquierda y de color rojo a los animalitos que están mirando a la derecha.
Puntaje: 6

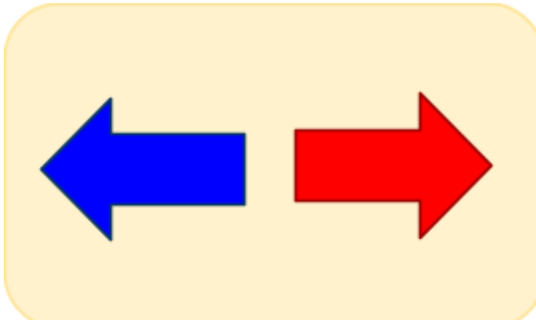

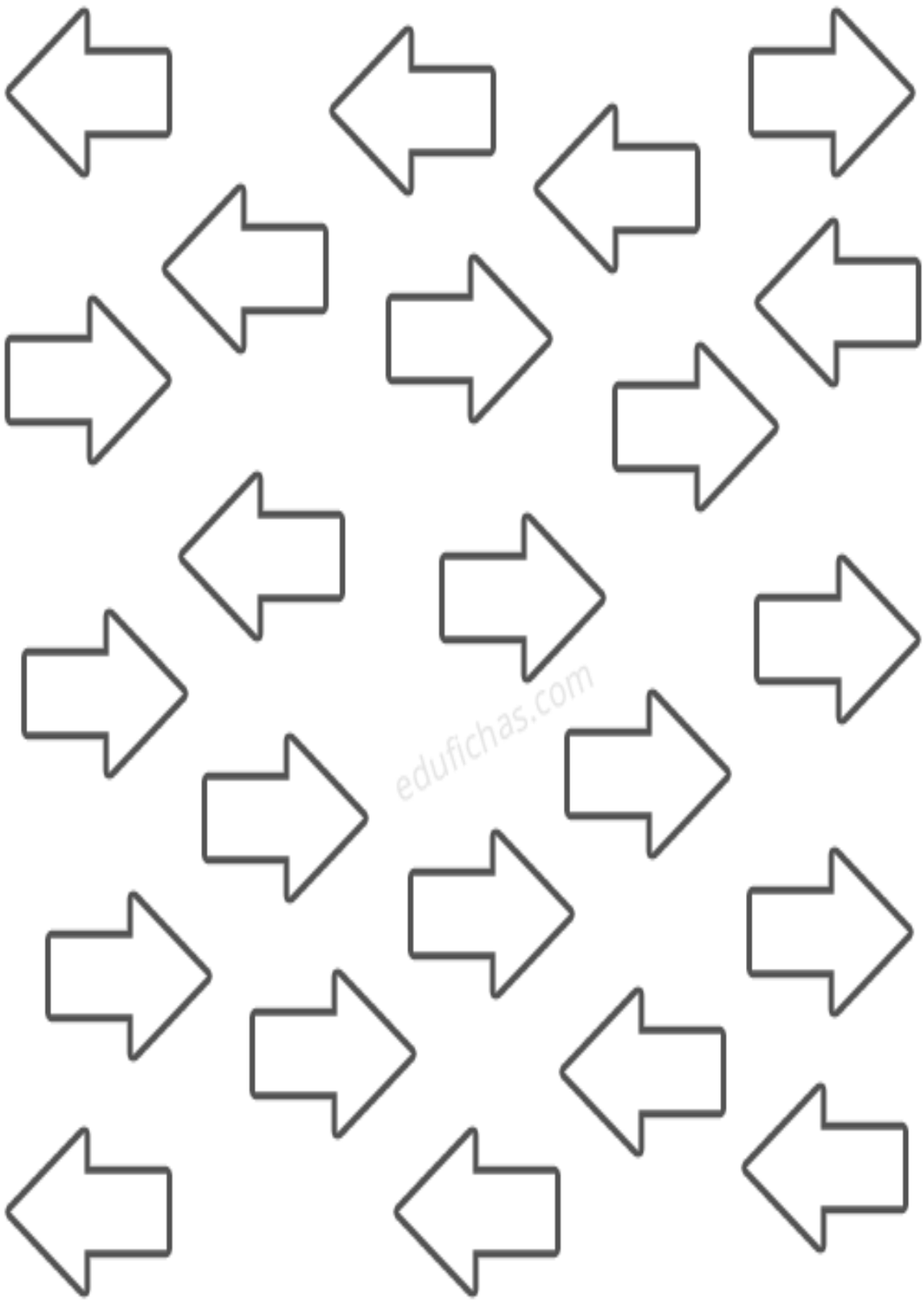

Ítem III.
Instrucciones: Reconocer derecha e izquierda. Colorea de color azul las flechas que están mirando a la izquierda y de color rojo a las flechas que están mirando a la derecha.
Puntaje: 23

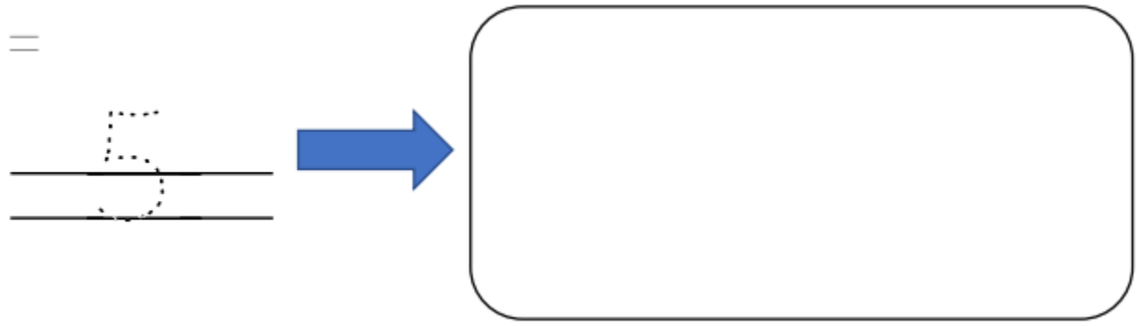

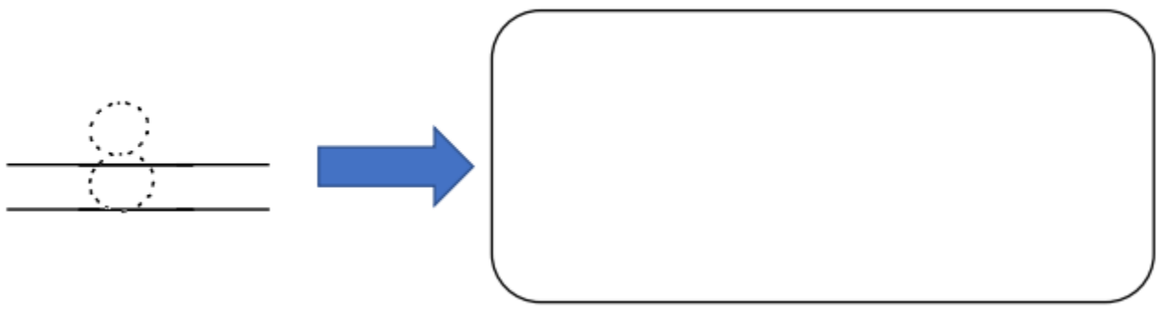

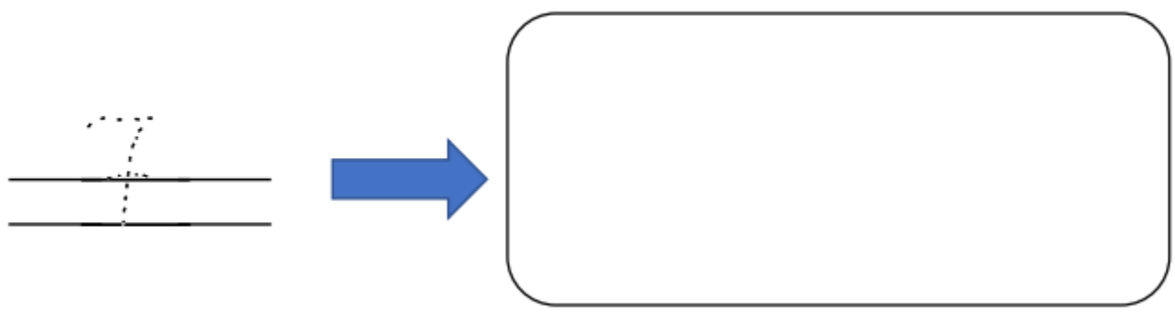

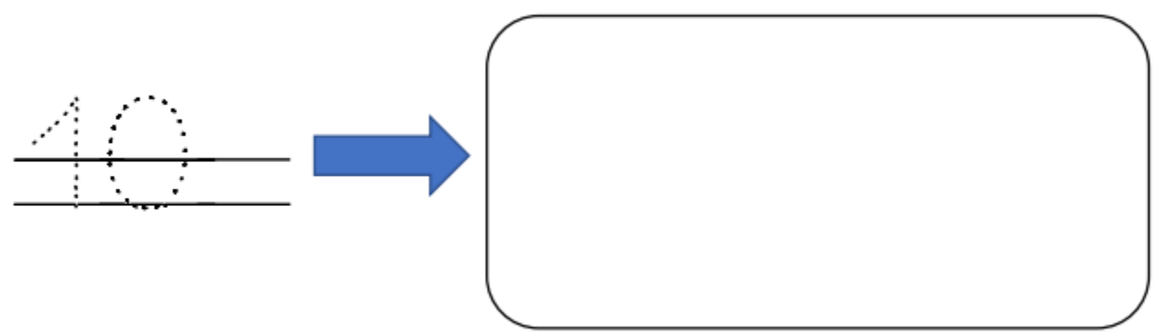

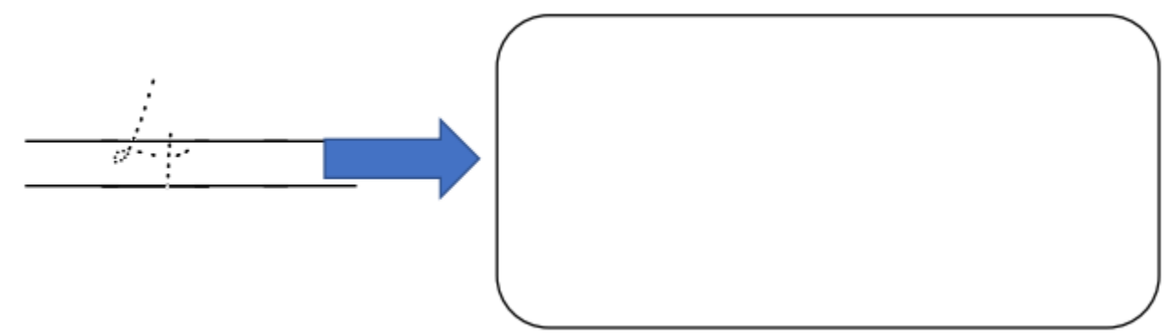

Ítem III:
Instrucciones: Marca el número que está punteado y luego dibuja en el rectángulo la cantidad que se indica.
Puntaje: 5

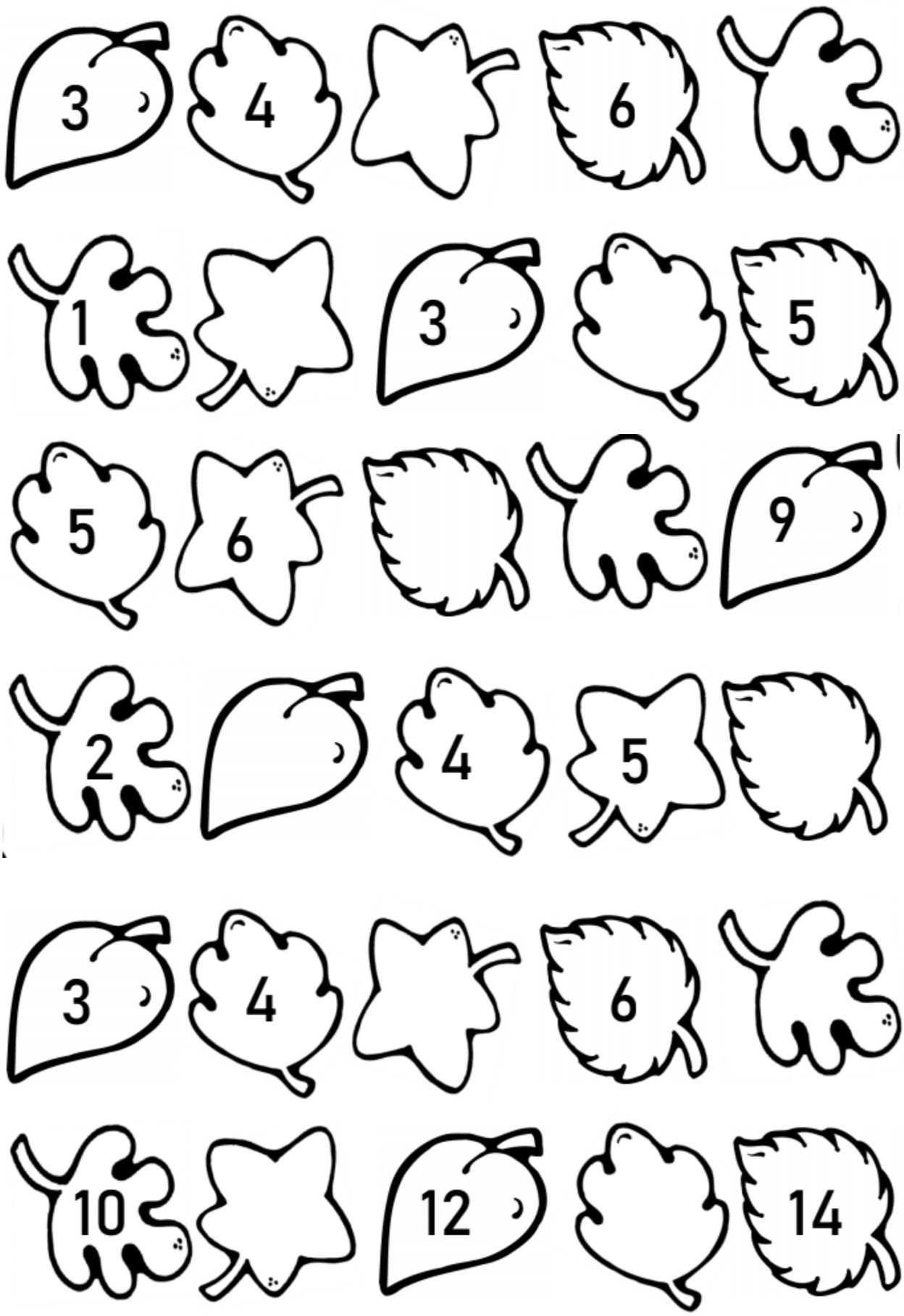

Ítem IV:
Instrucciones: Completa cada secuencia con los números que faltan.
Puntaje: 6

¡Felicitaciones por tu trabajo y perseverancia!

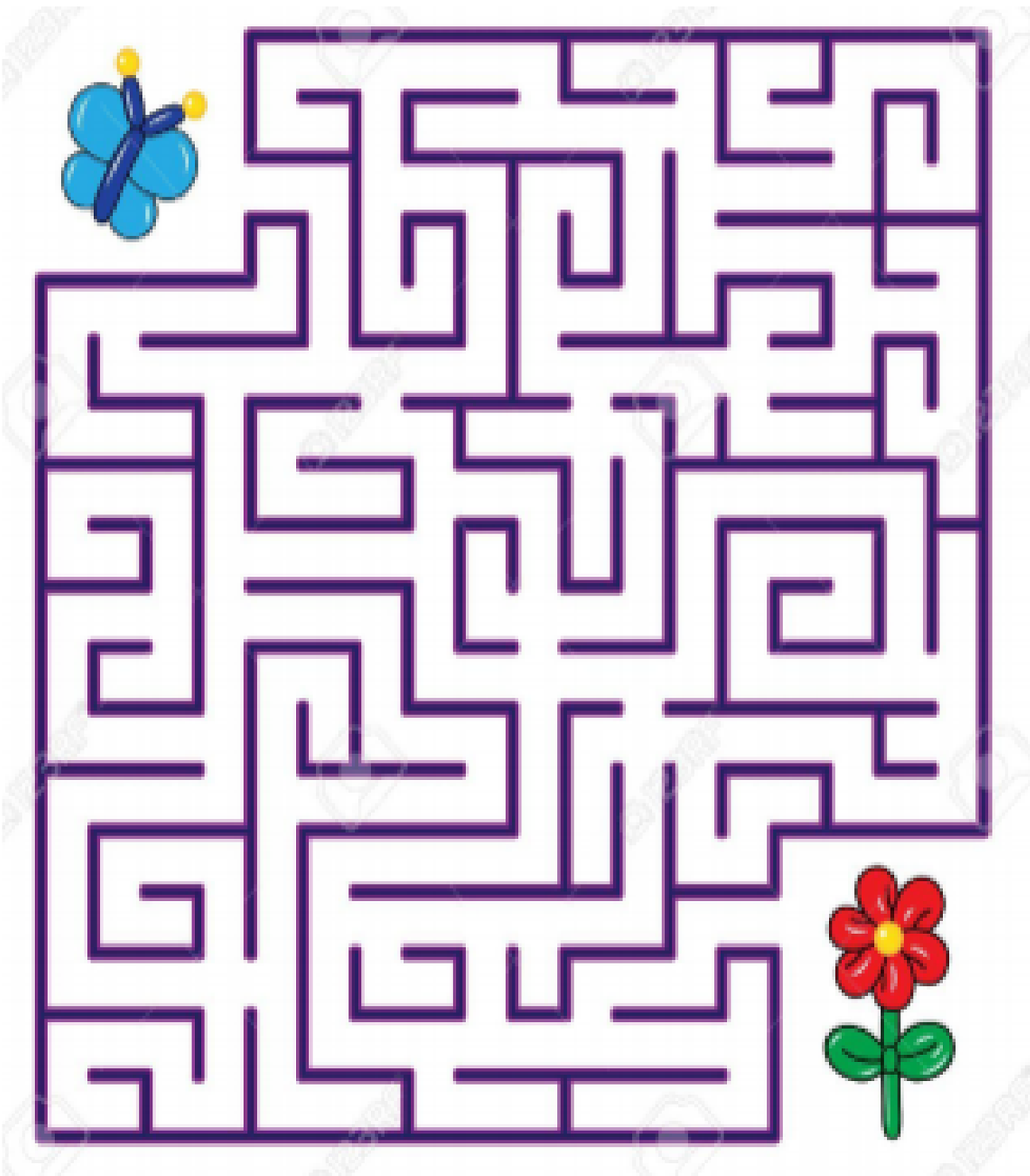

Si lograste terminar todo, puedes hacer este laberinto.